TP Kawusiowe taplanko Pączusia

http://stowarzysze.om.pttk.pl/

Długość: **3,5 km**
Limit czasu: **100'+30'**
Liczba PK: **18**
Skala: ujednolicona
Kolejność: **dowolna**
Zamknięcie mety: **21:30**

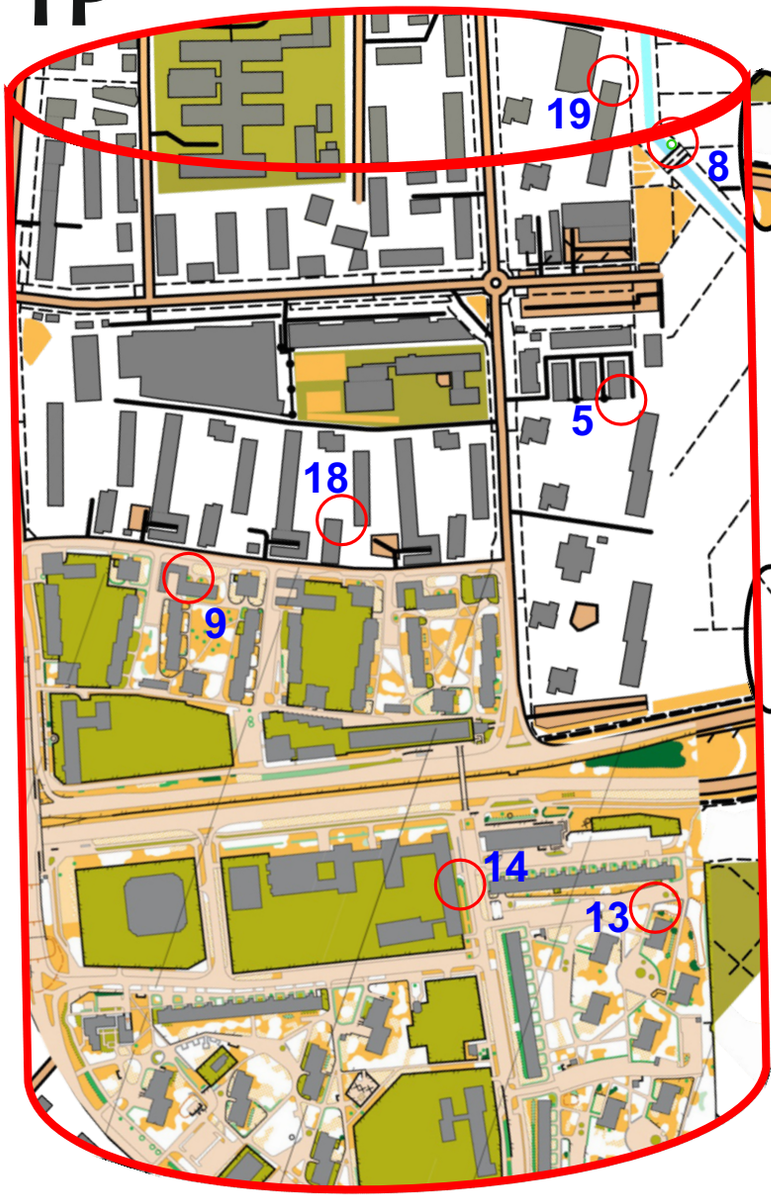

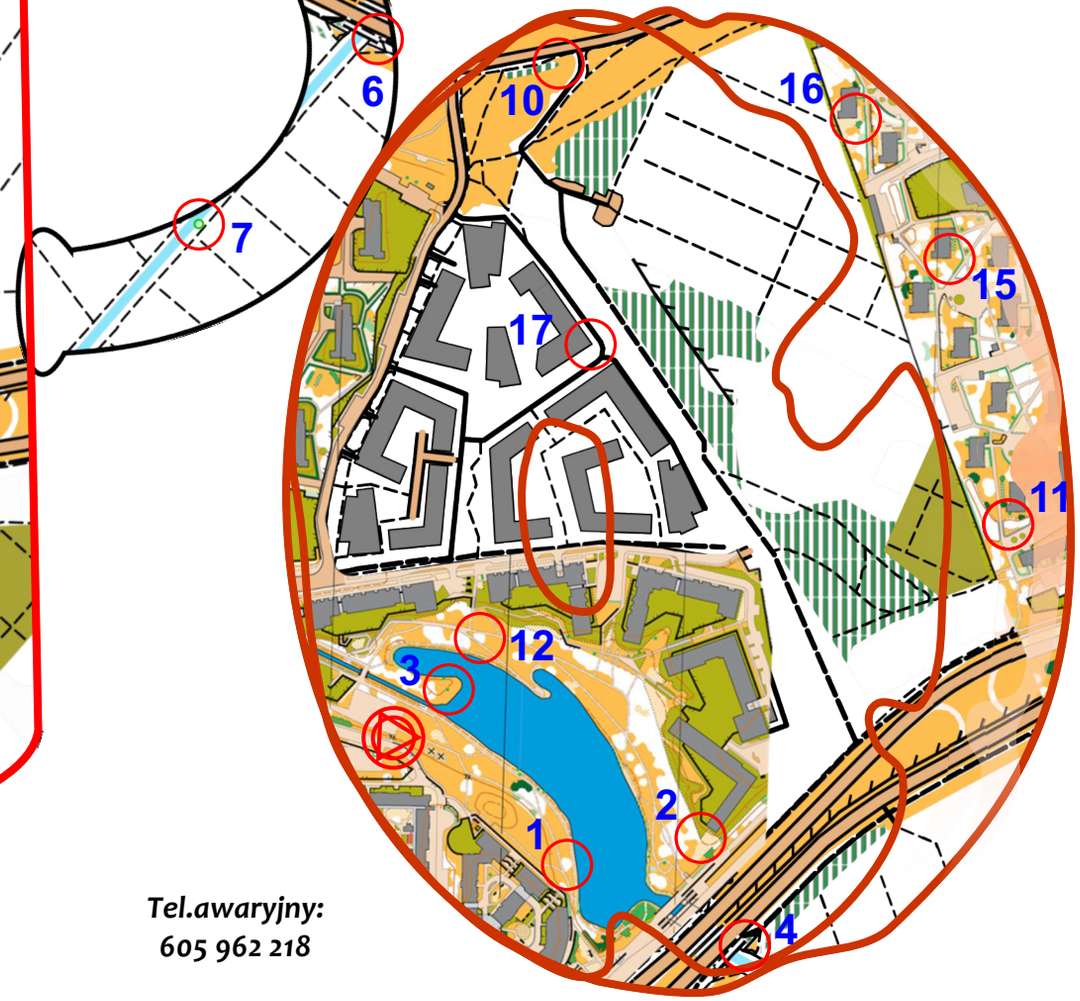

Mapy z różnych źródeł zostały złożone, a następnie pocięte na dwa kształty (kubek i pączek). Pączek odsunięto od kubka. Uchwyt kubka jest zlustrowany i przesunięty.
Wszystko zostało też obrócone.
Kierunek północny (orientacja map) do ustalenia.
Źródła map: openstreetmap, zielonysport.pl

Budowniczy PInO 420:

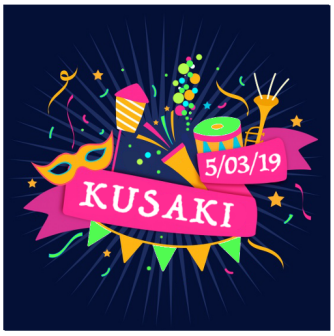

Zadania:
1. *Ile wynosi odległość od PK z kodem z literą **V** do PK z kodem zawierającym literę **D**?*
2. *Ile wynosi azymut z **PK 7** na **PK 4**?*
3. *Jak nazywa się jadłodajnia najbliżej **PK 9**?*

Tel.awaryjny:
605 962 218

Ubranko rozbieranko ;)

Klub Imprez na Orientację 44 STOWARZYSZE

Tym razem nie będzie majtek, ale inne istotne elementy garderoby :)

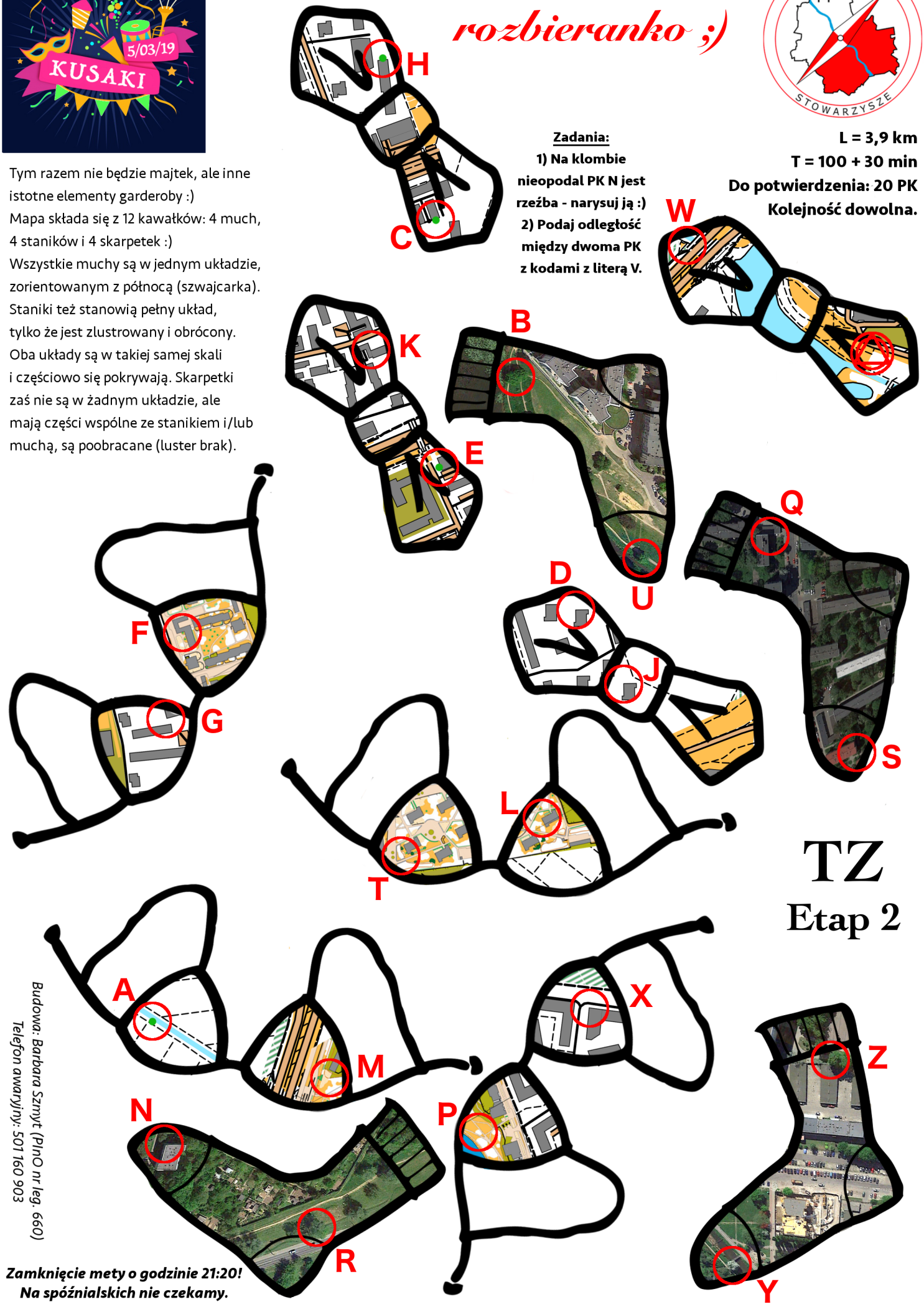

Mapa składa się z 12 kawałków: 4 much, 4 staników i 4 skarpetek :)
Wszystkie muchy są w jednym układzie, zorientowanym z północą (szwajcarka).
Staniki też stanowią pełny układ, tylko że jest zlustrowany i obrócony.
Oba układy są w takiej samej skali i częściowo się pokrywają. Skarpetki zaś nie są w żadnym układzie, ale mają części wspólne ze stanikiem i/lub muchą, są poobracane (luster brak).

Zadania:
1) Na klombie nieopodal PK N jest rzeźba - narysuj ją :)
2) Podaj odległość między dwoma PK z kodami z literą V.

L = 3,9 km
T = 100 + 30 min
Do potwierdzenia: 20 PK
Kolejność dowolna.

TZ

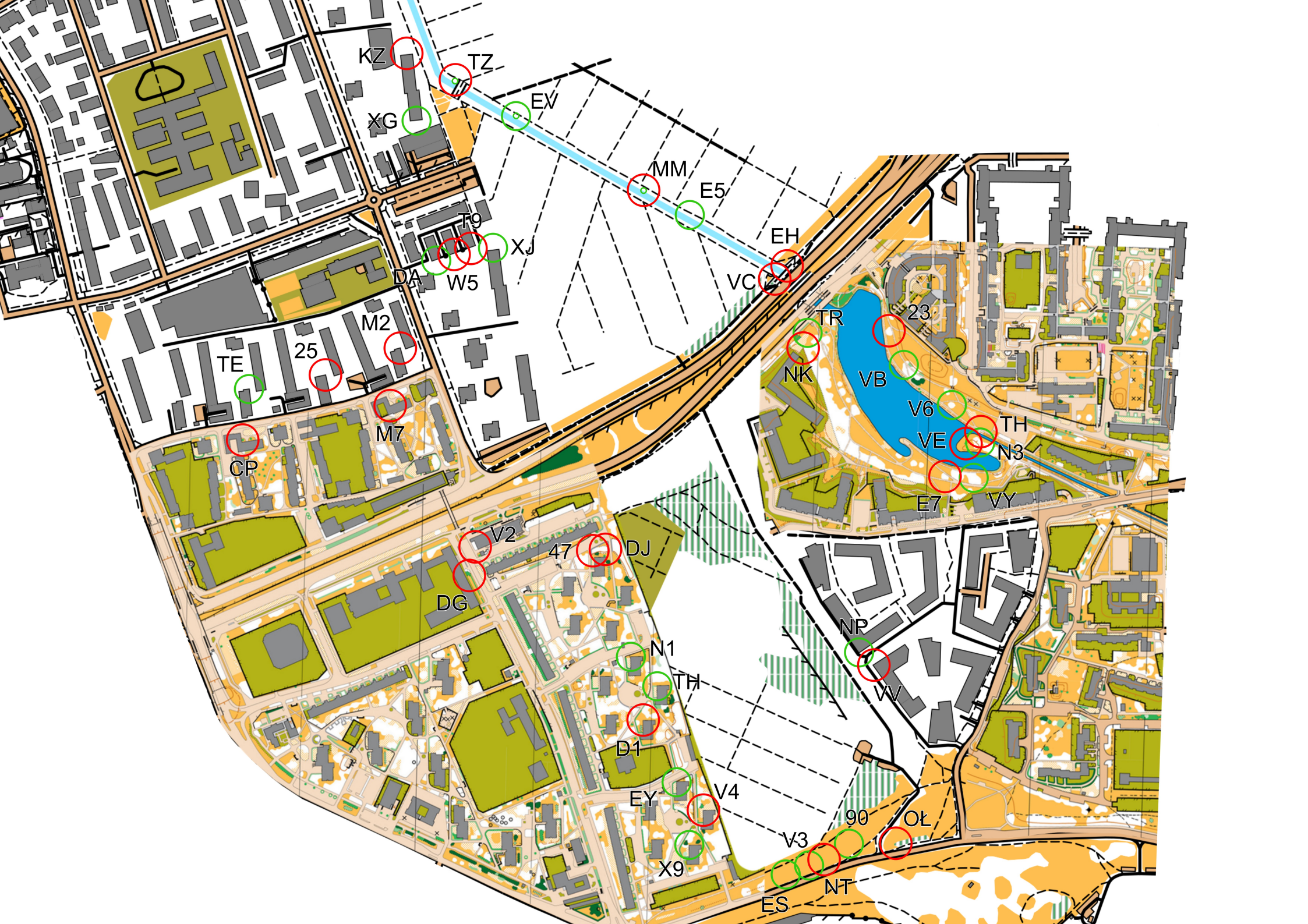

Etap 2

Budowa: Barbara Szmyt (PInO nr leg. 660)
Telefon awaryjny: 501 160 903

Zamknięcie mety o godzinie 21:20!
Na spóźnialskich nie czekamy.

KZ
TZ
EV
XG
MM
E5
EH
T9
XJ
DA
W5
VC
M2
TR
23
TE
25
NK
VB
V6
M7
TH
VE
N3
CP
E7
VY
V2
47
DJ
DG
NP
N1
TH
VV
D1
EY
V4
90
OŁ
V3
X9
NT
ES